「鏡時計②」

鏡に映った時計が、何時何分か書いてください！

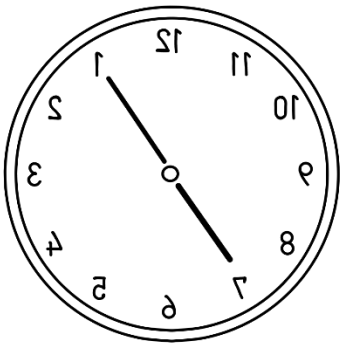

時　　分

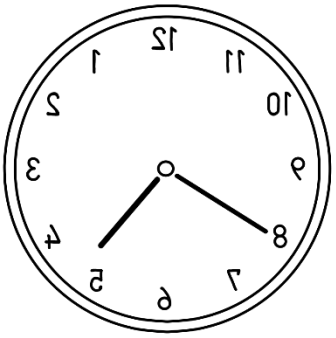

時　　分

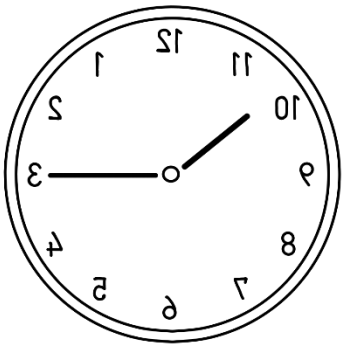

時　　分

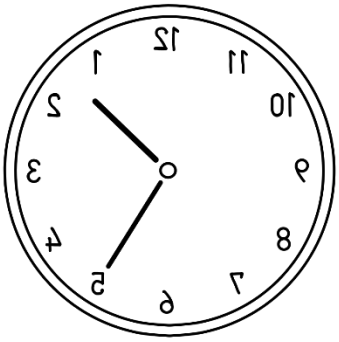

時　　分

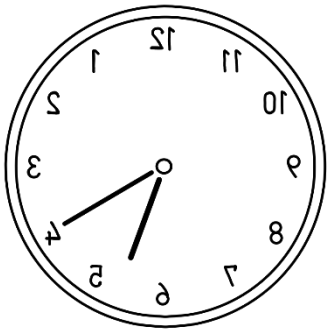

時　　分

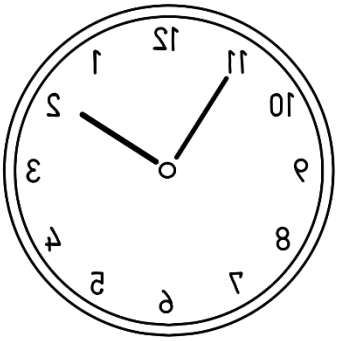

時　　分

塗り絵日和
～ぬりえびより～

「鏡時計②」

鏡に映った時計が、何時何分か書いてください！

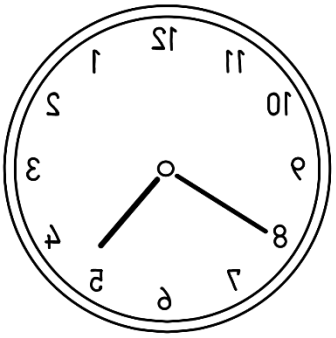

4時 40 分

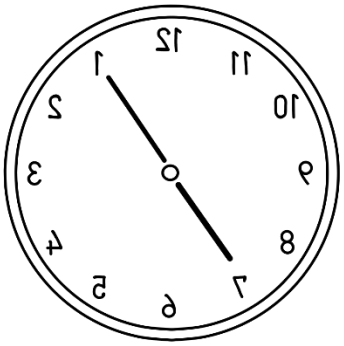

7時5分

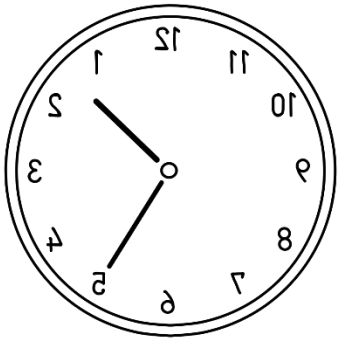

1時 25 分

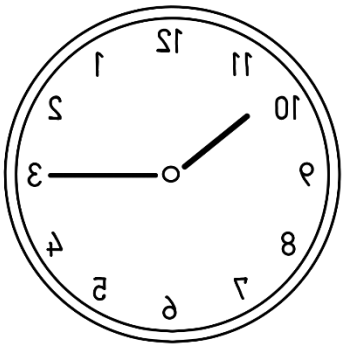

10 時 15 分

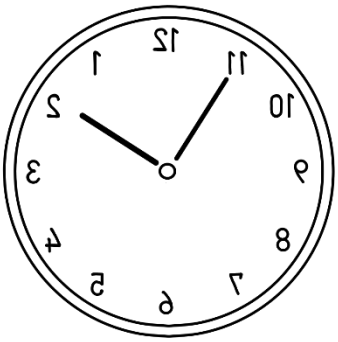

1時 55 分

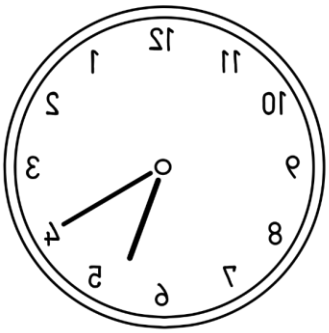

5時 20 分

塗り絵日和
～ぬりえびより～