「お金の計算①」

お金が合計いくらあるか、それぞれ数えてみましょう！

A

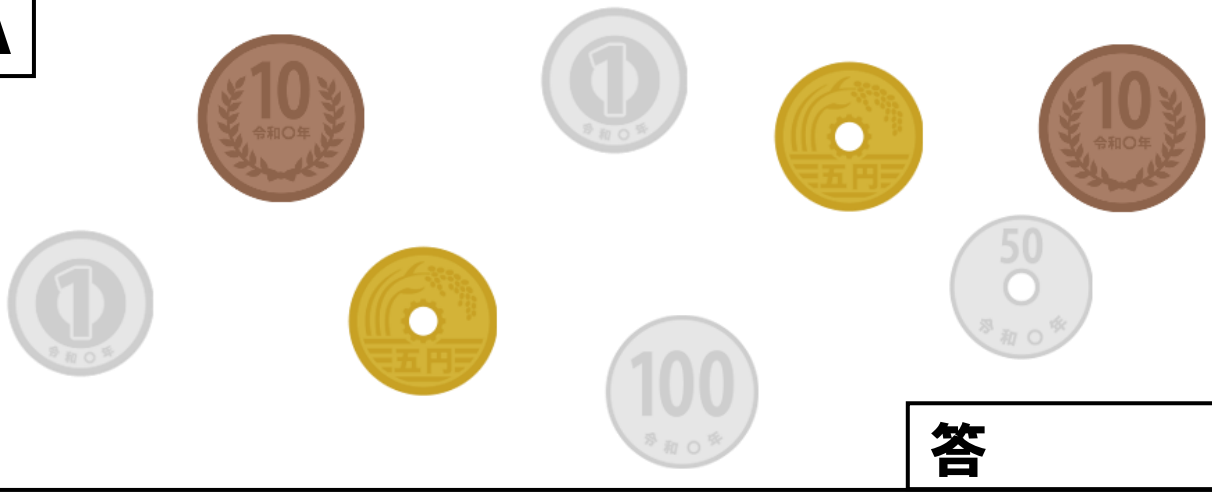

答　　円

B

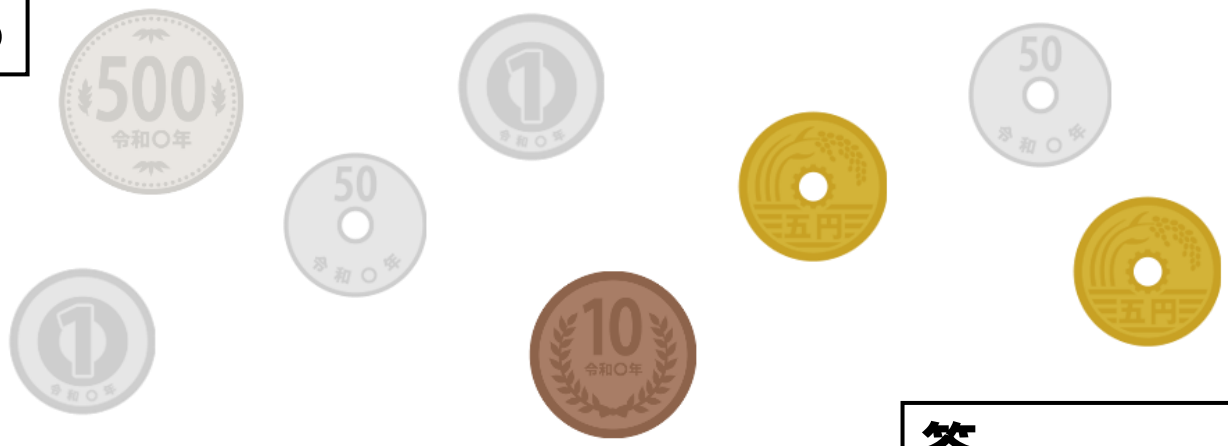

答　　円

C

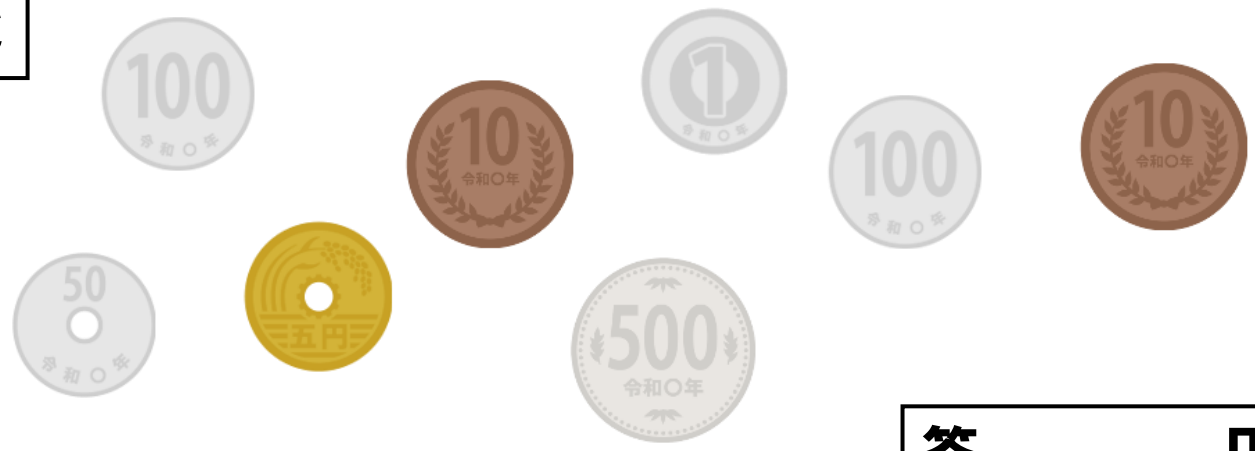

答　　円

塗り絵日和
～ぬりえびより～

「お金の計算②」

お金が合計いくらあるか、それぞれ数えてみましょう！

A

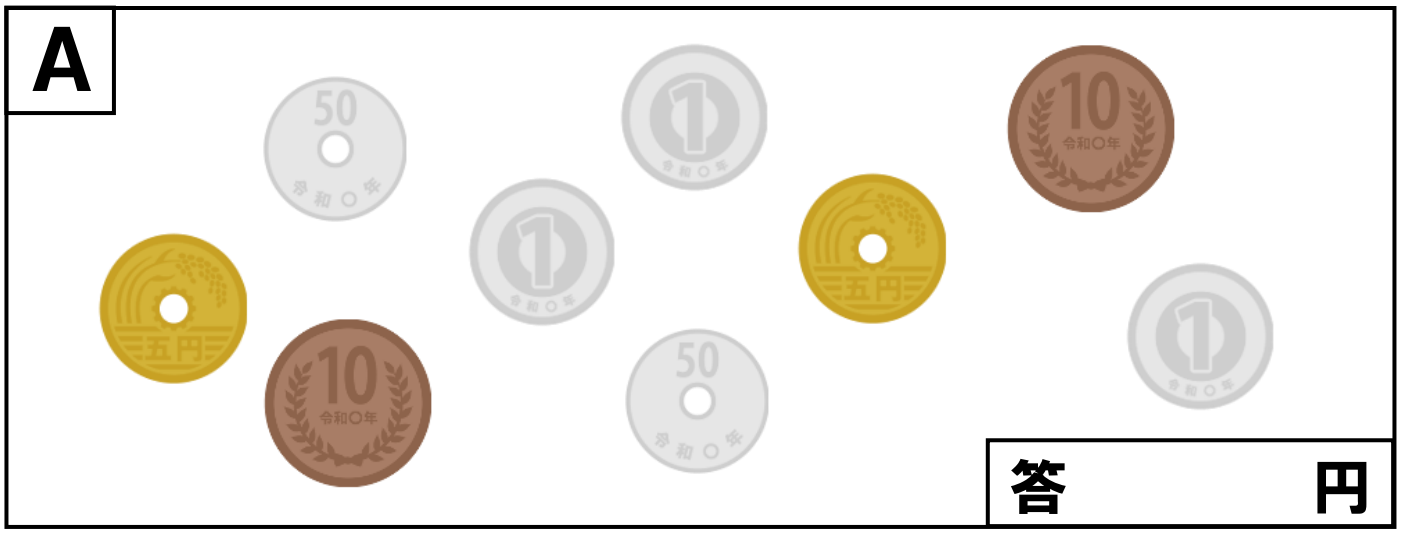

答　　円

B

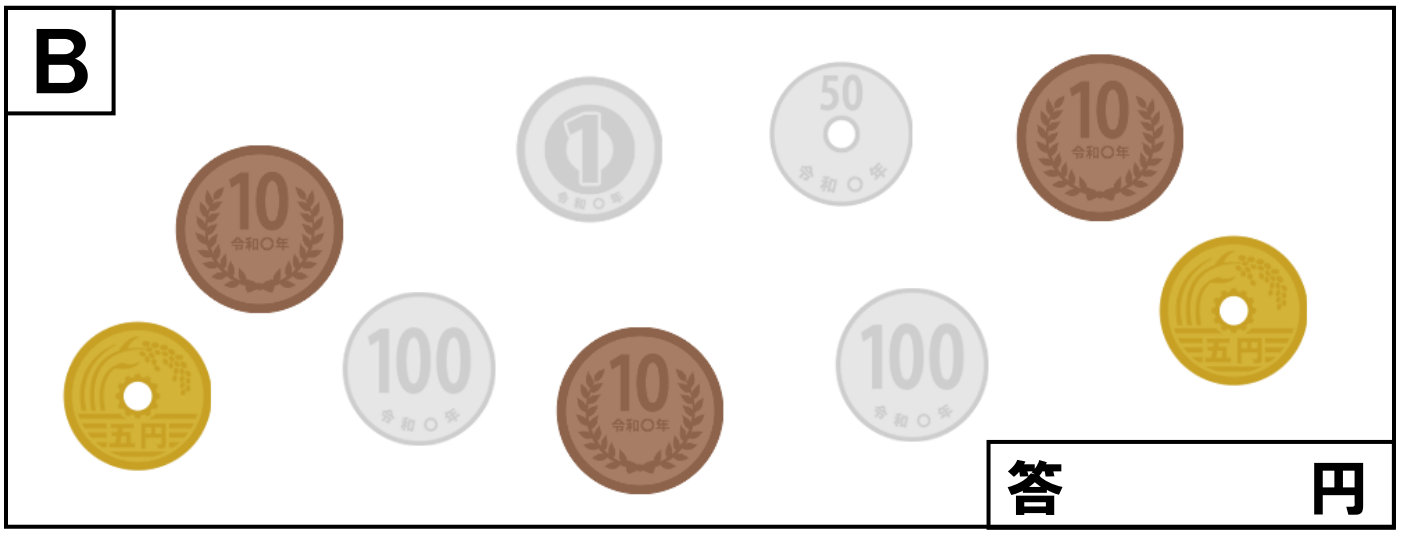

答　　円

C

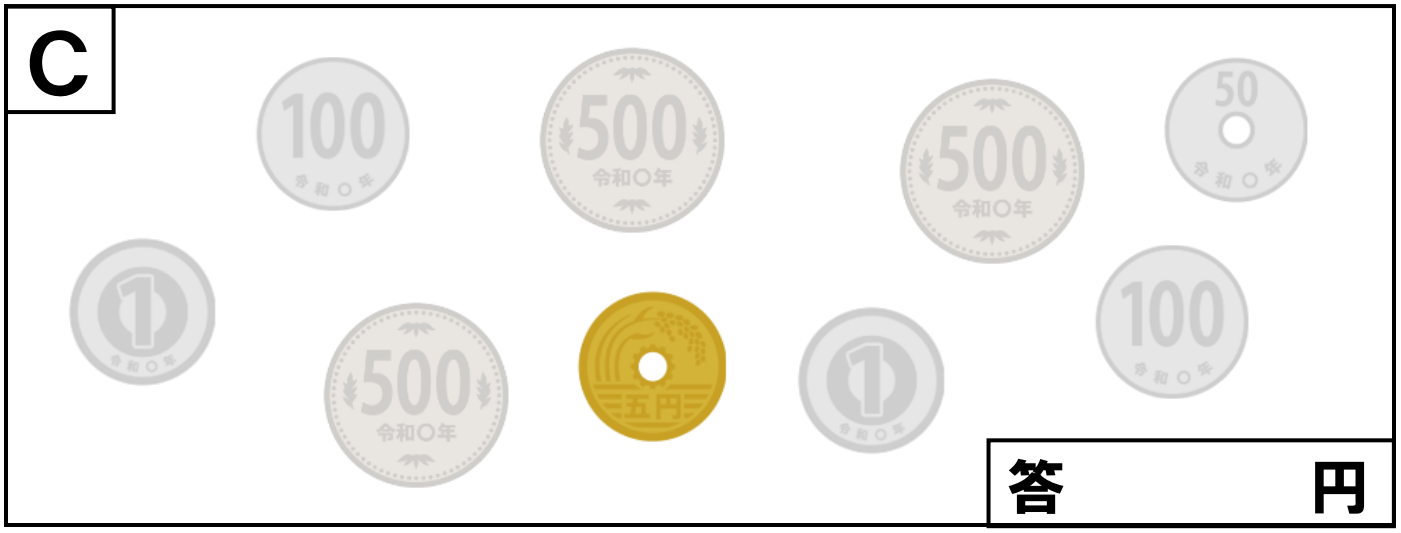

答　　円

塗り絵日和
～ぬりえびより～

「お金の計算③」

お金が合計いくらあるか、それぞれ数えてみましょう！

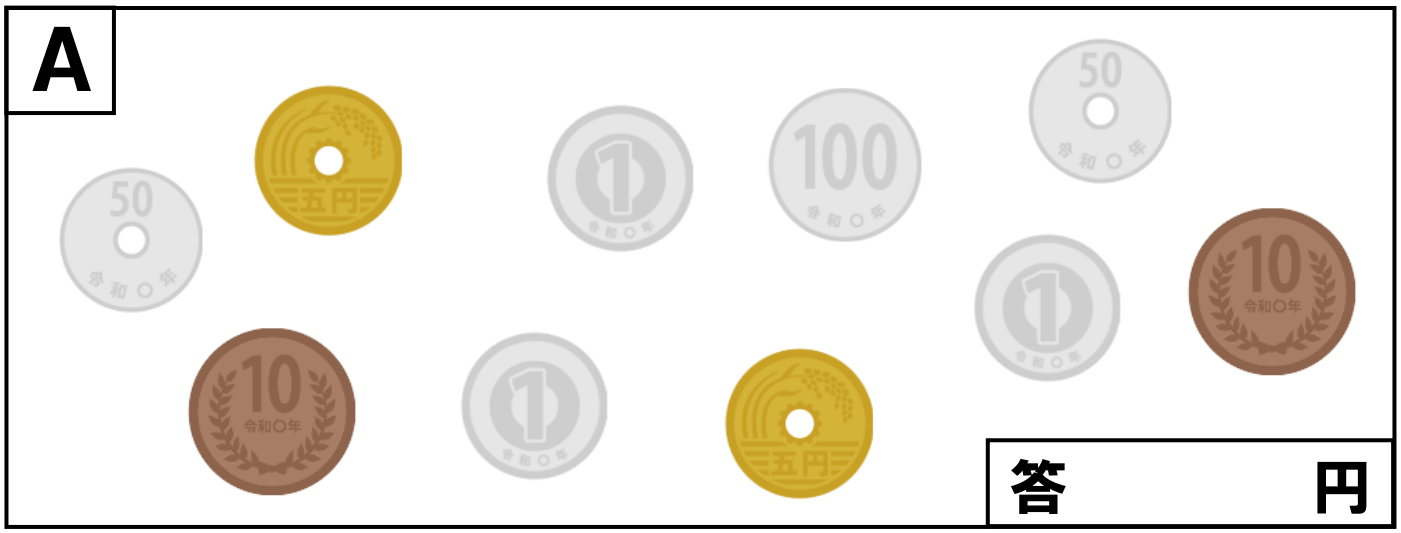

A

答　　円

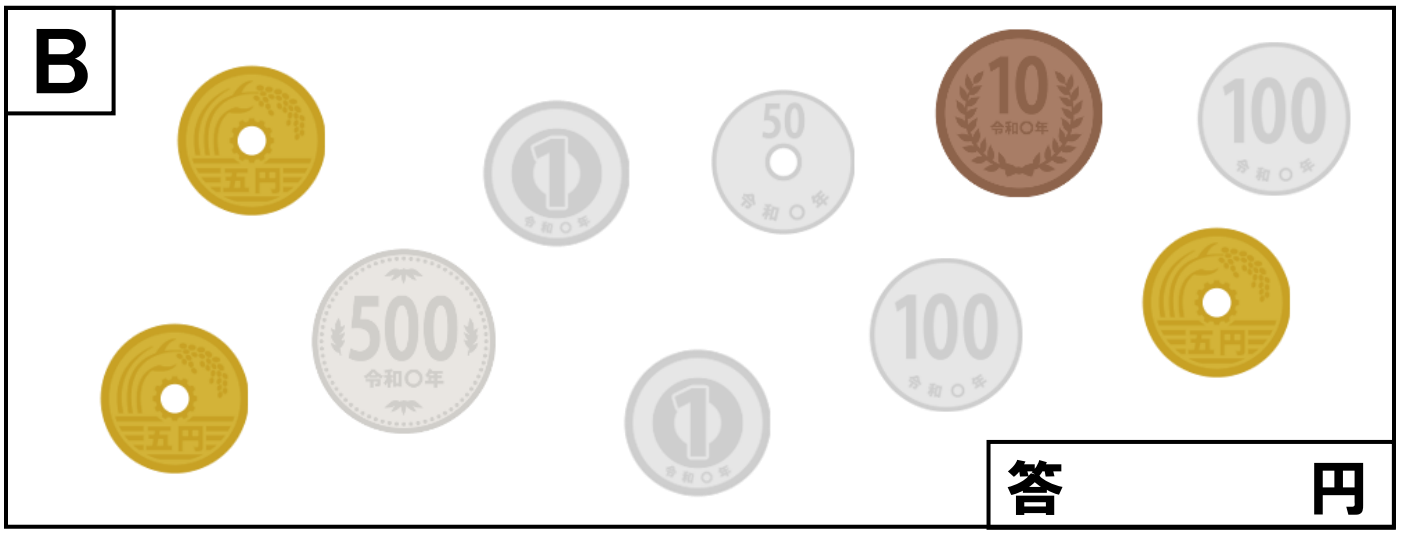

B

答　　円

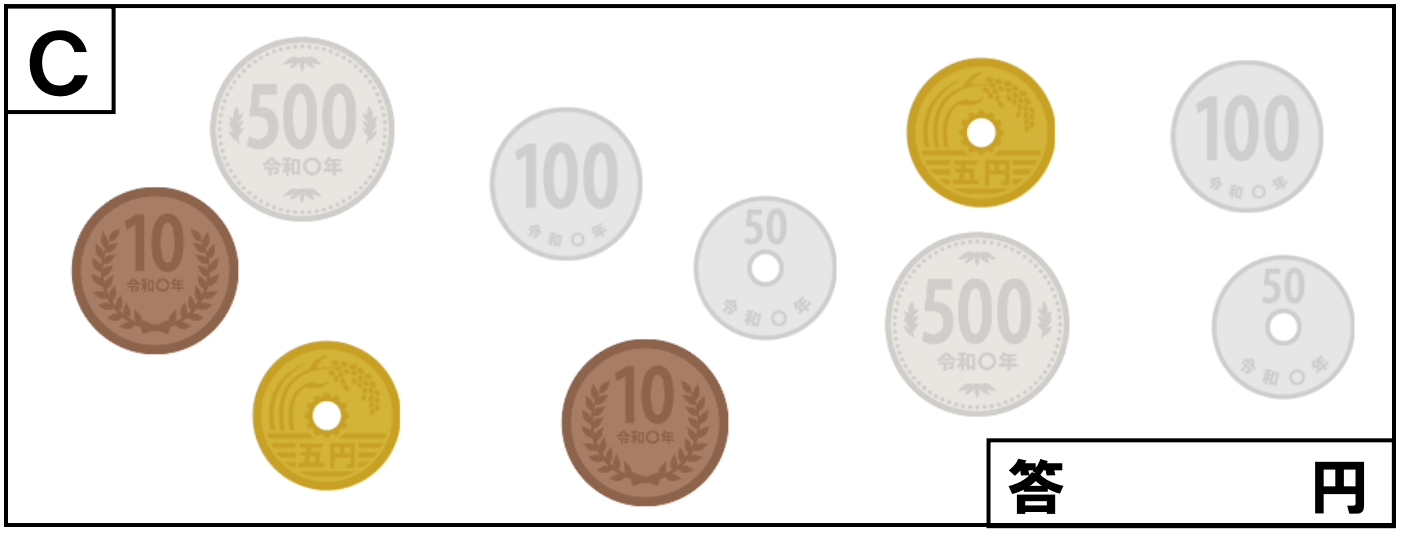

C

答　　円

塗り絵日和
～ぬりえびより～

「お金の計算④」

お金が合計いくらあるか、それぞれ数えてみましょう！

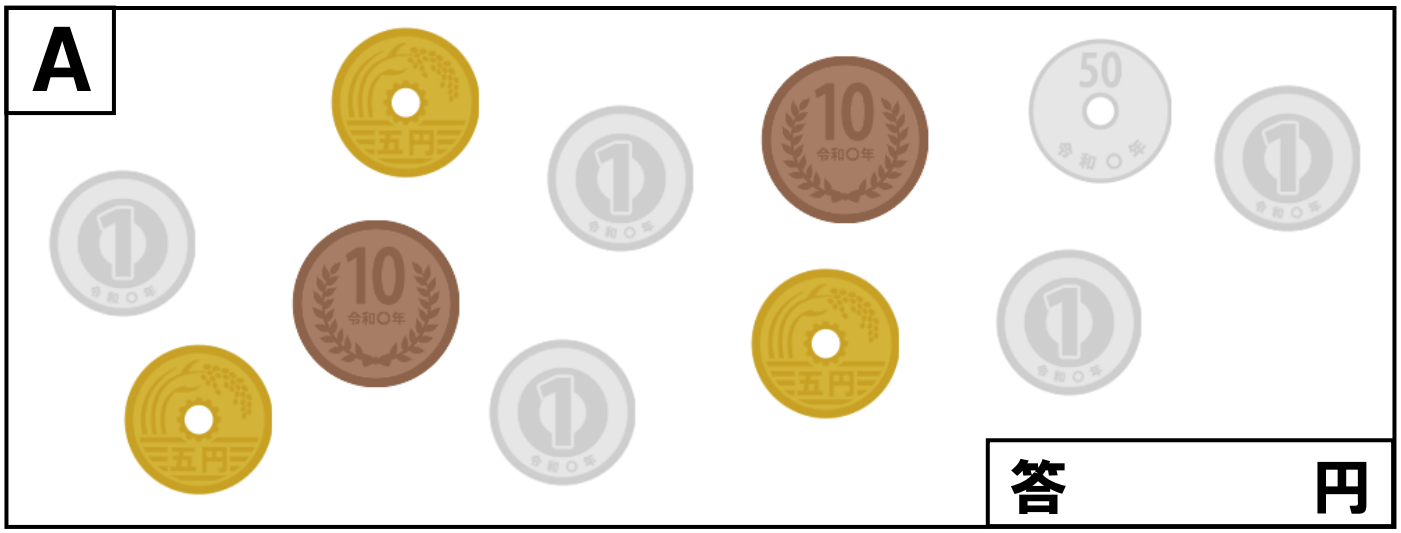

A

答　　円

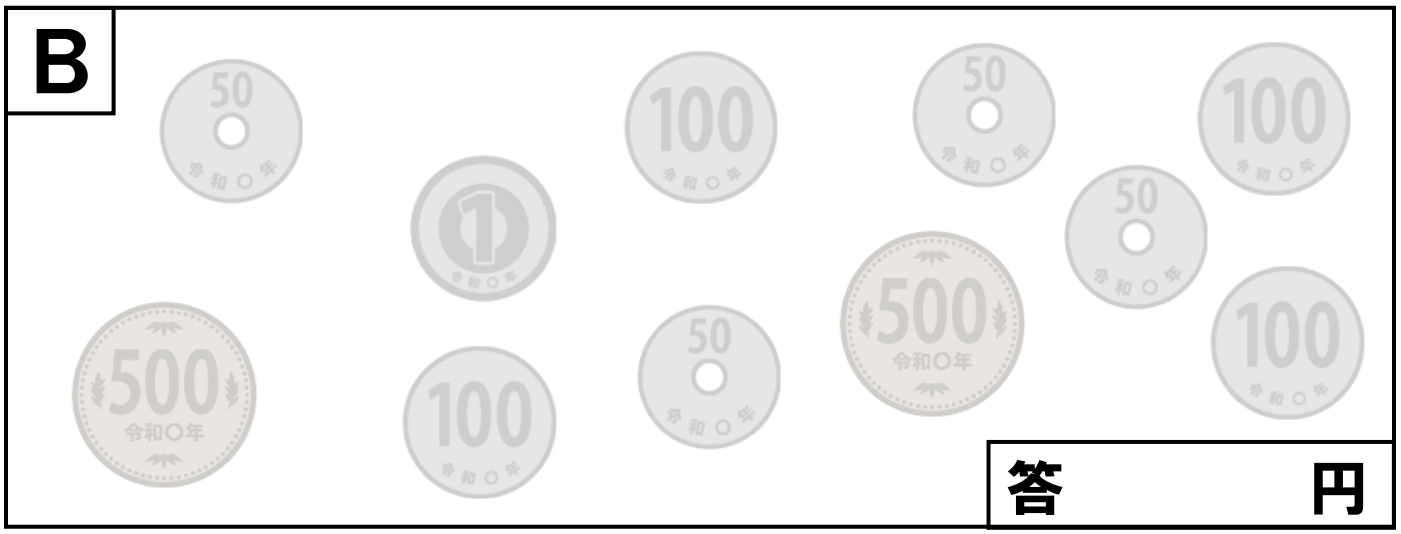

B

答　　円

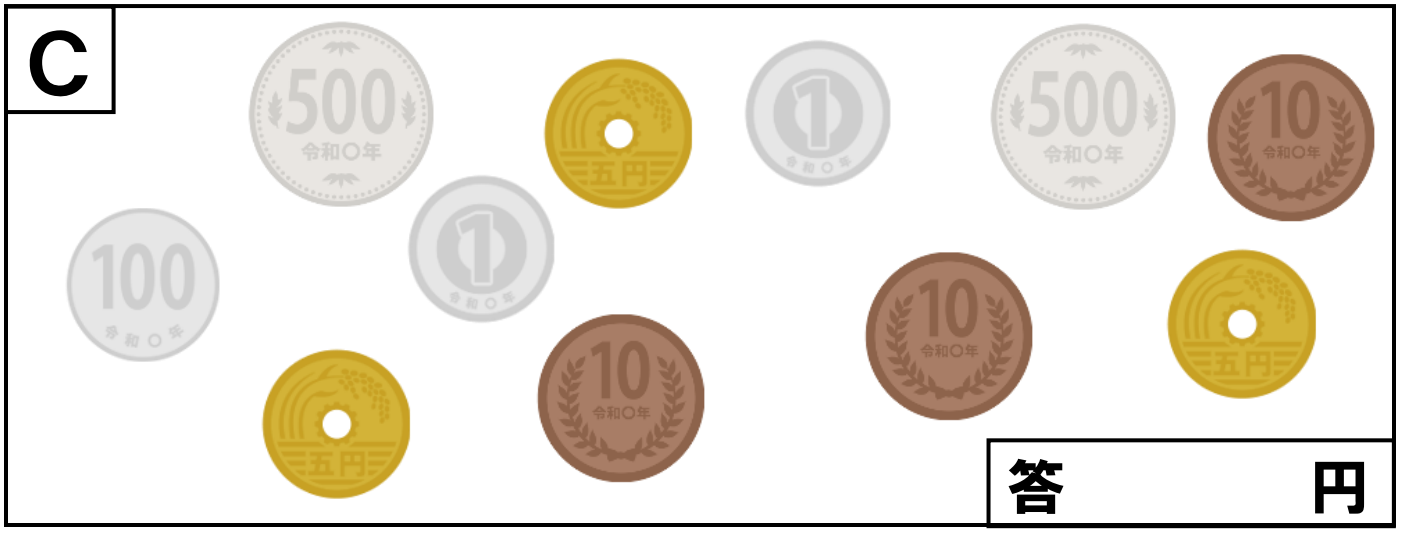

C

答　　円

塗り絵日和
～ぬりえびより～

「お金の計算⑤」

お金が合計いくらあるか、それぞれ数えてみましょう！

A

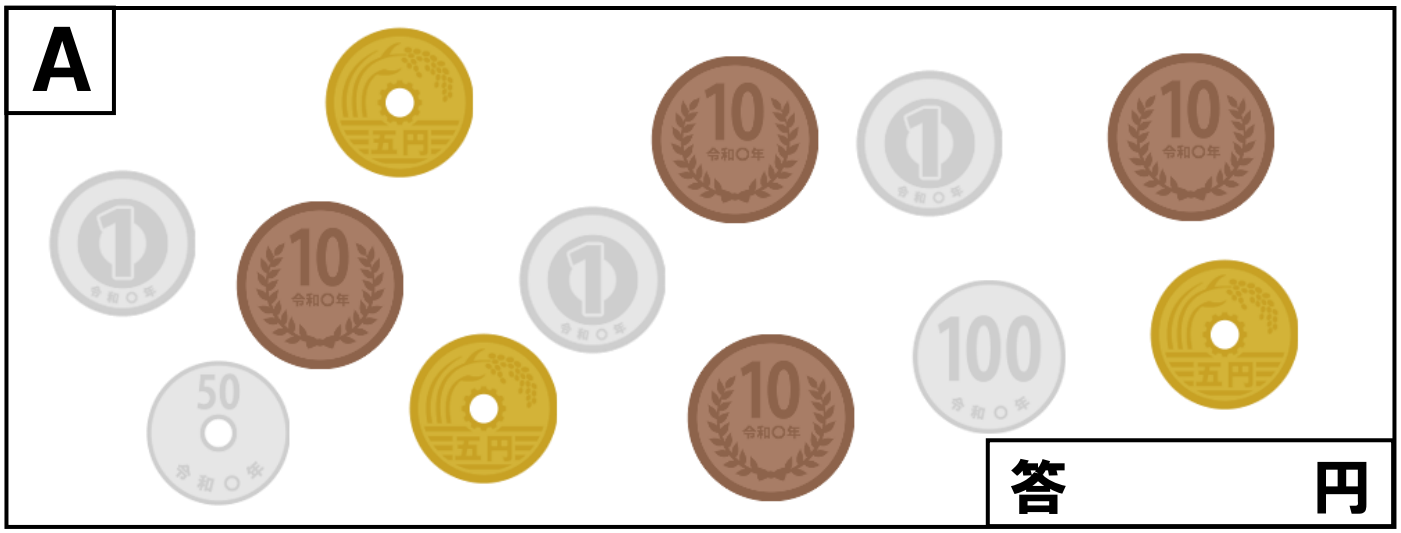

答　　円

B

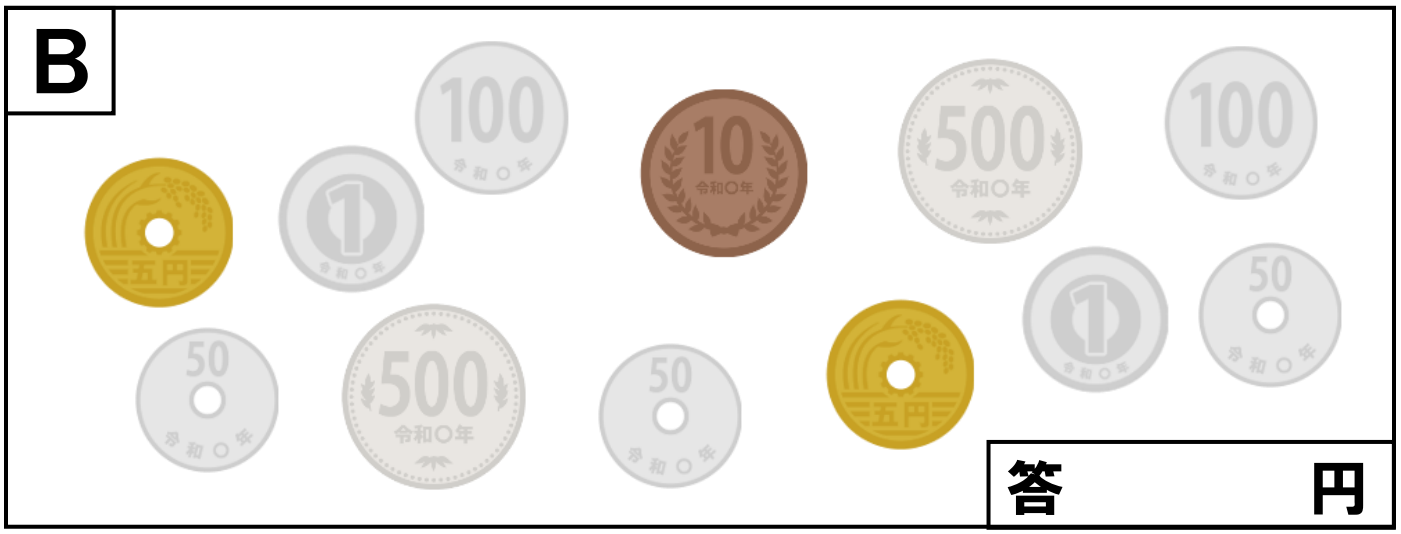

答　　円

C

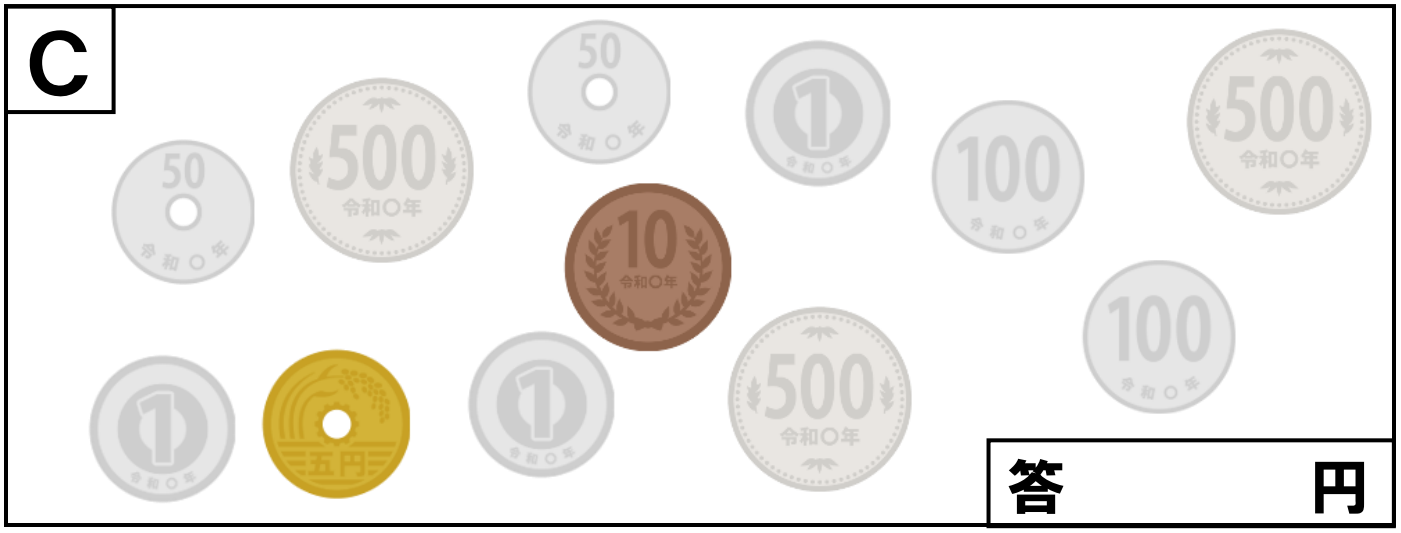

答　　円

塗り絵日和
～ぬりえびより～

「お金の計算⑥」

お金が合計いくらあるか、それぞれ数えてみましょう！

A

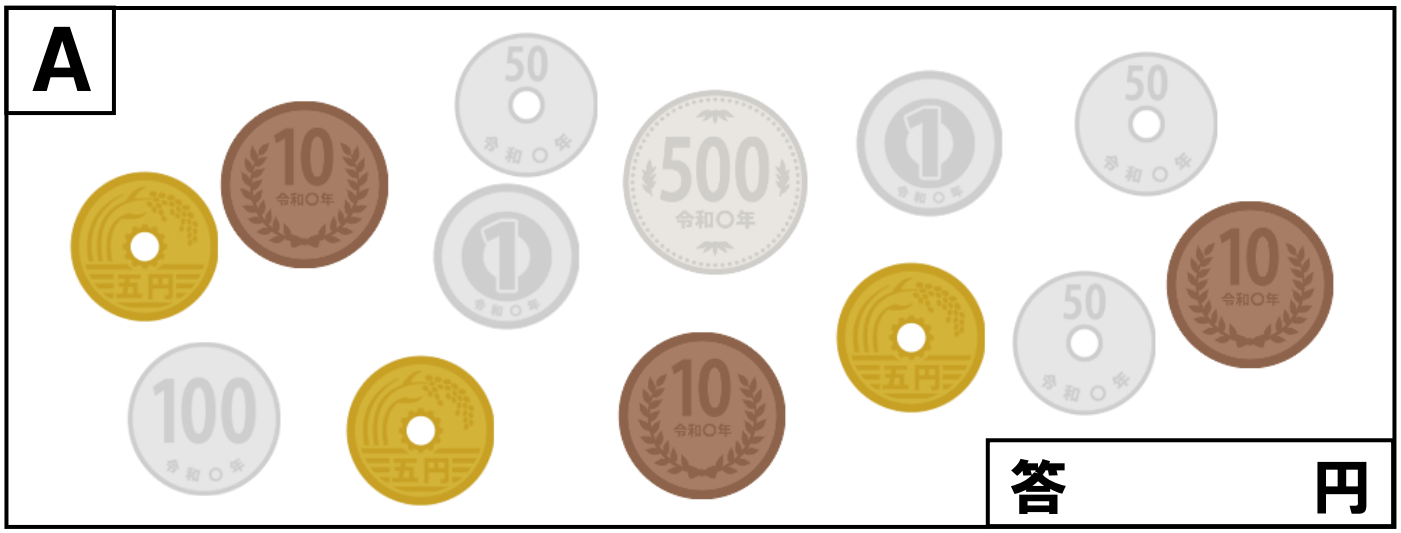

答　　円

B

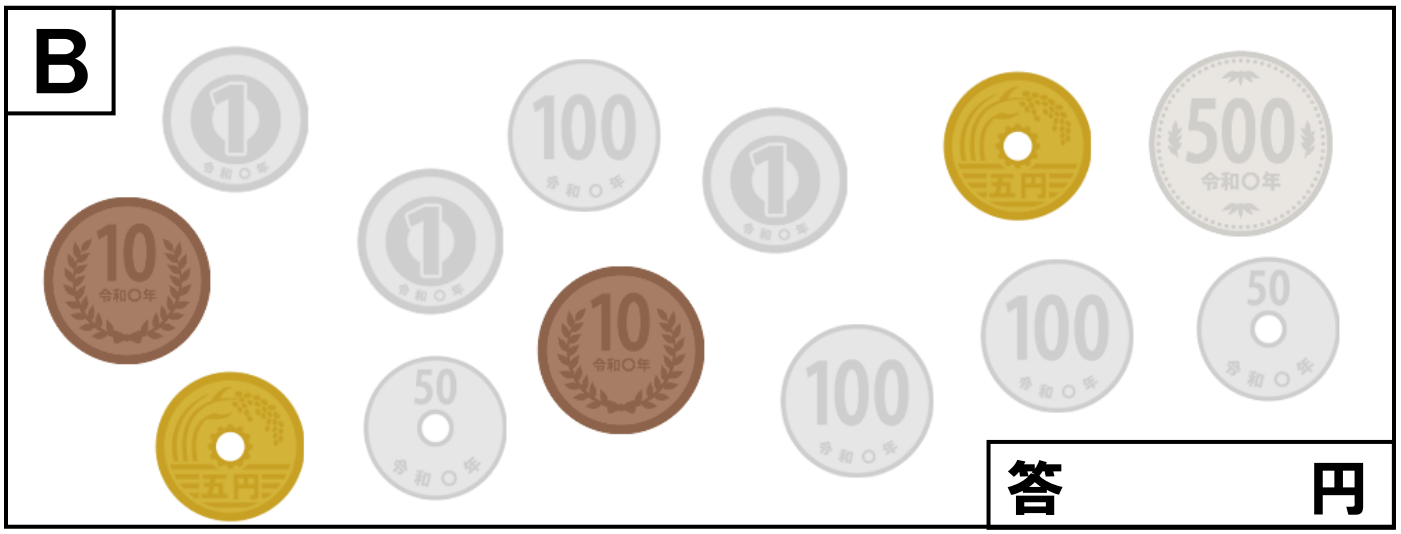

答　　円

C

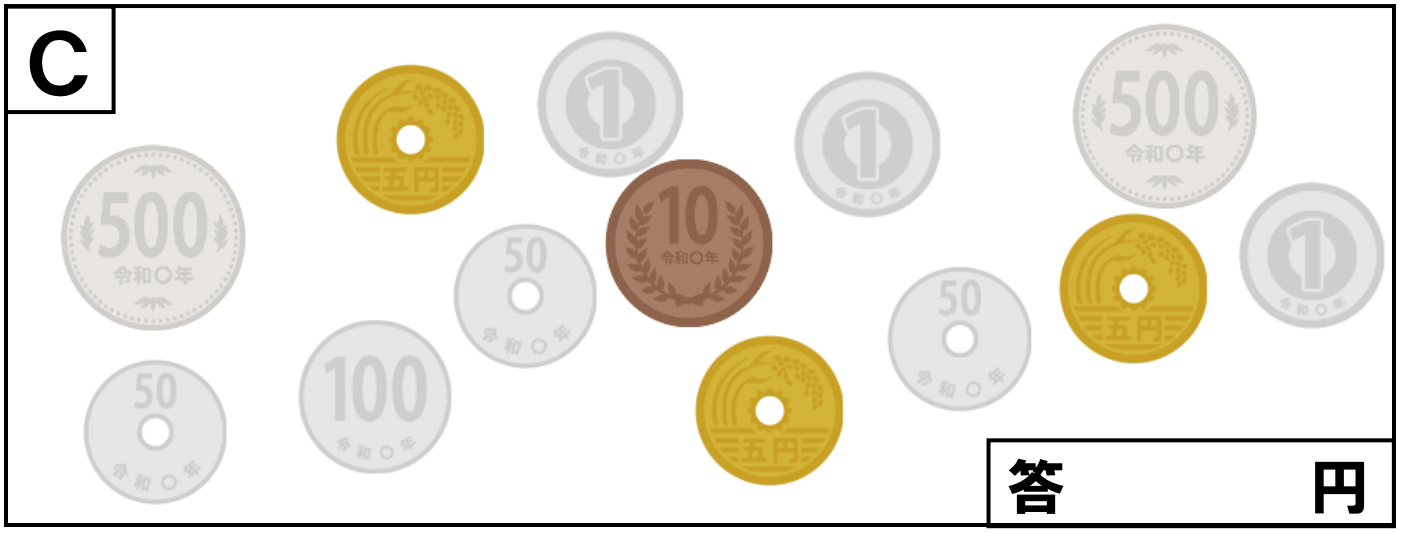

答　　円

塗り絵日和
～ぬりえびより～

「お金の計算⑦」

お金が合計いくらあるか、それぞれ数えてみましょう！

A

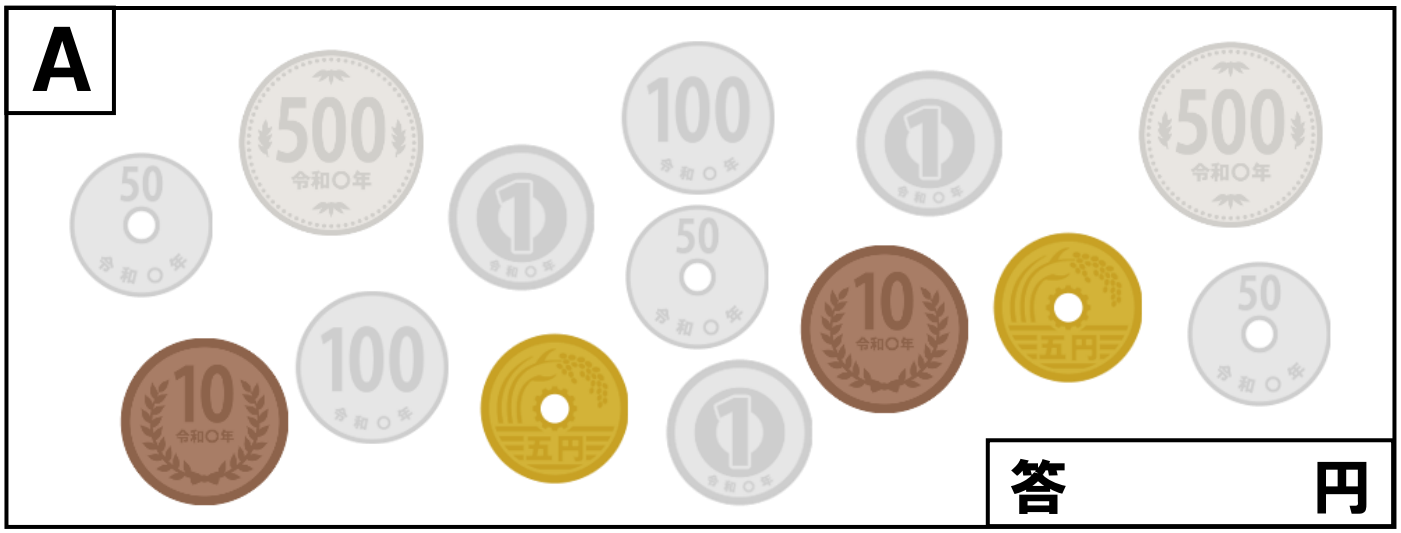

答　　円

B

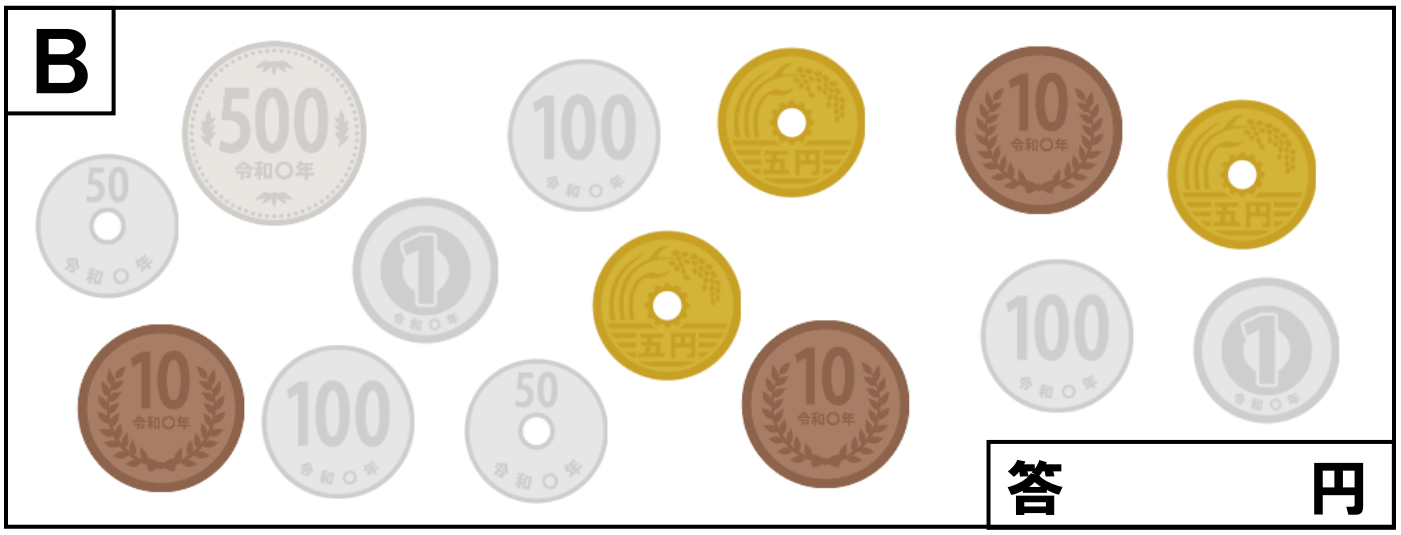

答　　円

C

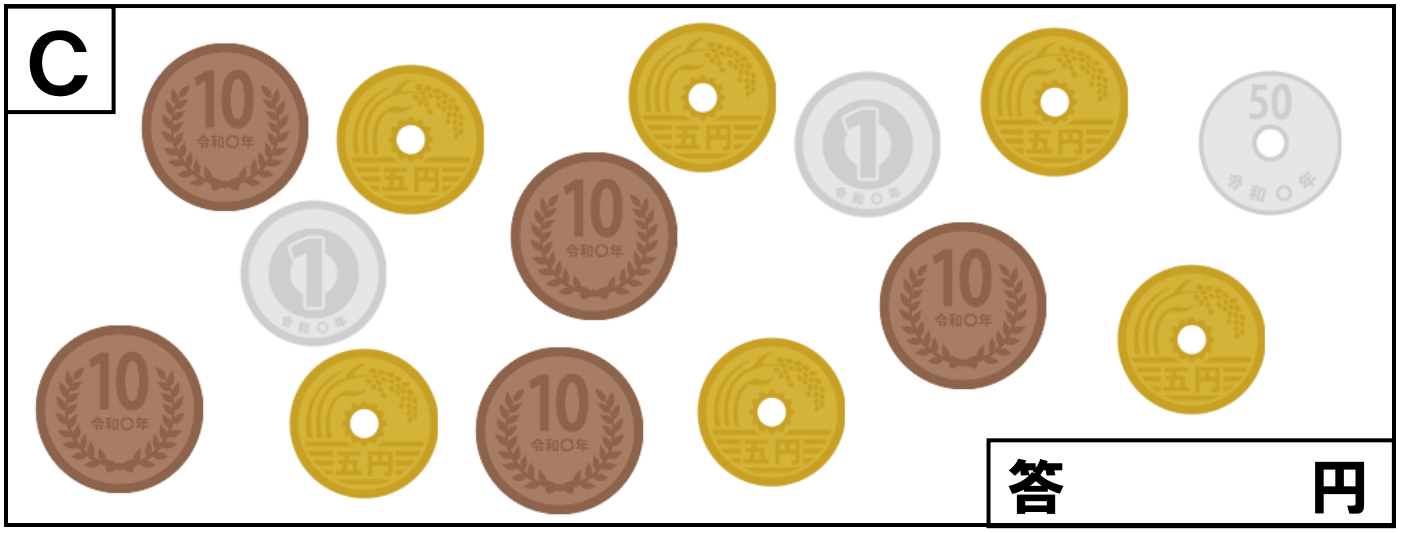

答　　円

塗り絵日和
～ぬりえびより～

「お金の計算⑧」

お金が合計いくらあるか、それぞれ数えてみましょう！

A

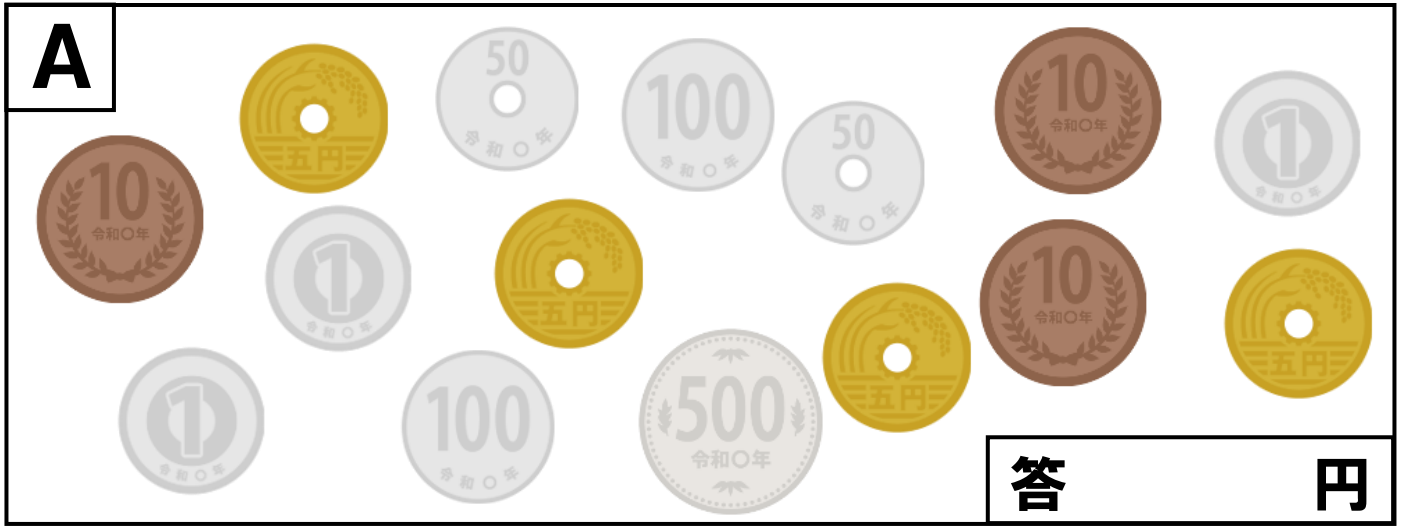

答　　円

B

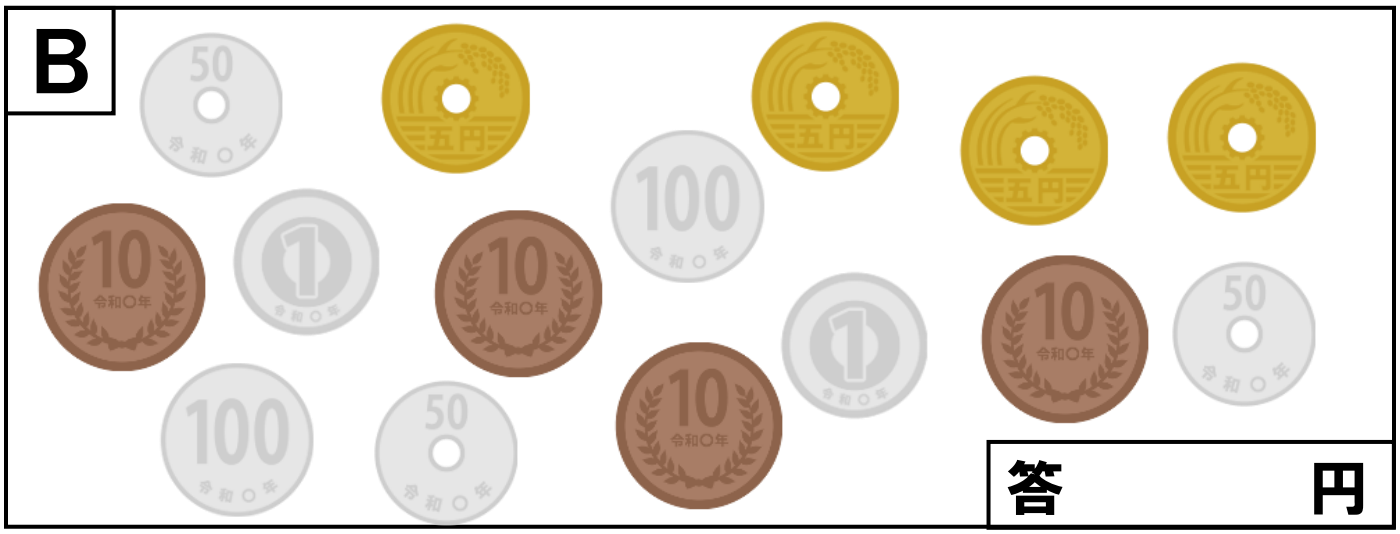

答　　円

C

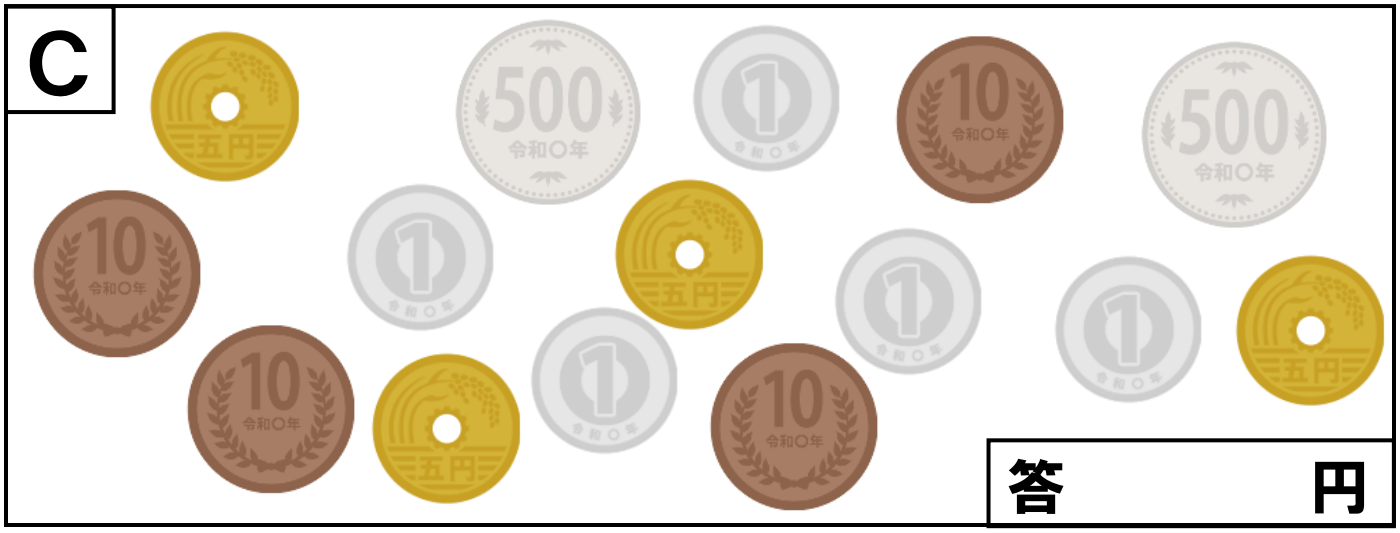

答　　円

塗り絵日和
～ぬりえびより～

「お金の計算⑨」

お金が合計いくらあるか、それぞれ数えてみましょう！

A

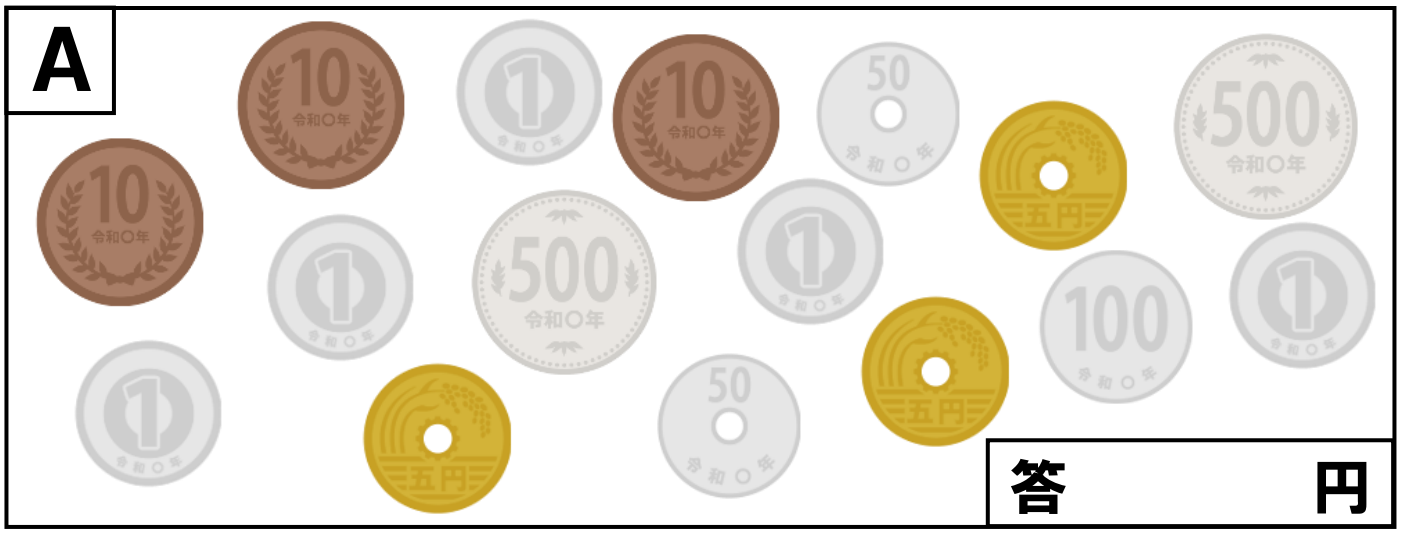

答　　円

B

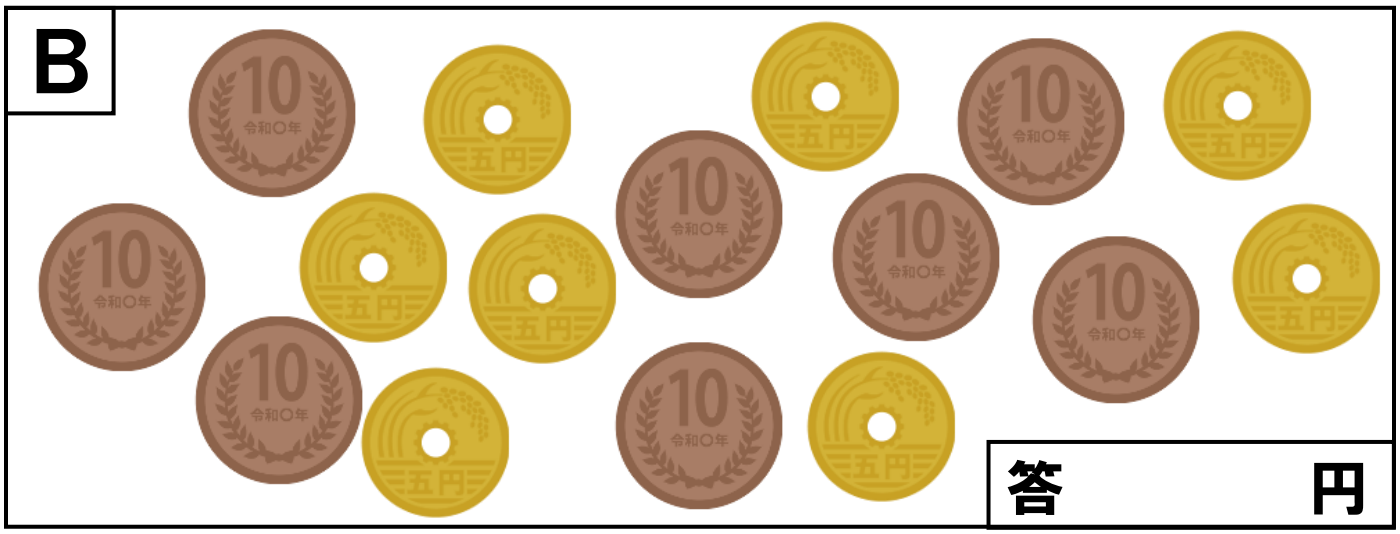

答　　円

C

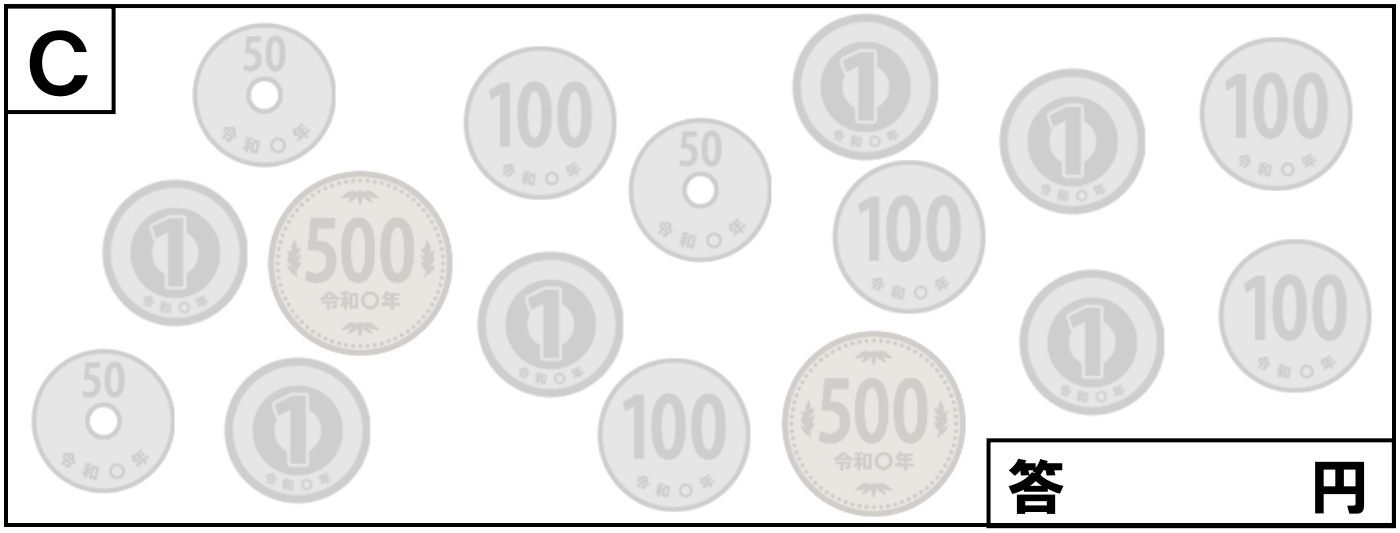

答　　円

塗り絵日和
～ぬりえびより～

「お金の計算⑩」

お金が合計いくらあるか、それぞれ数えてみましょう！

A

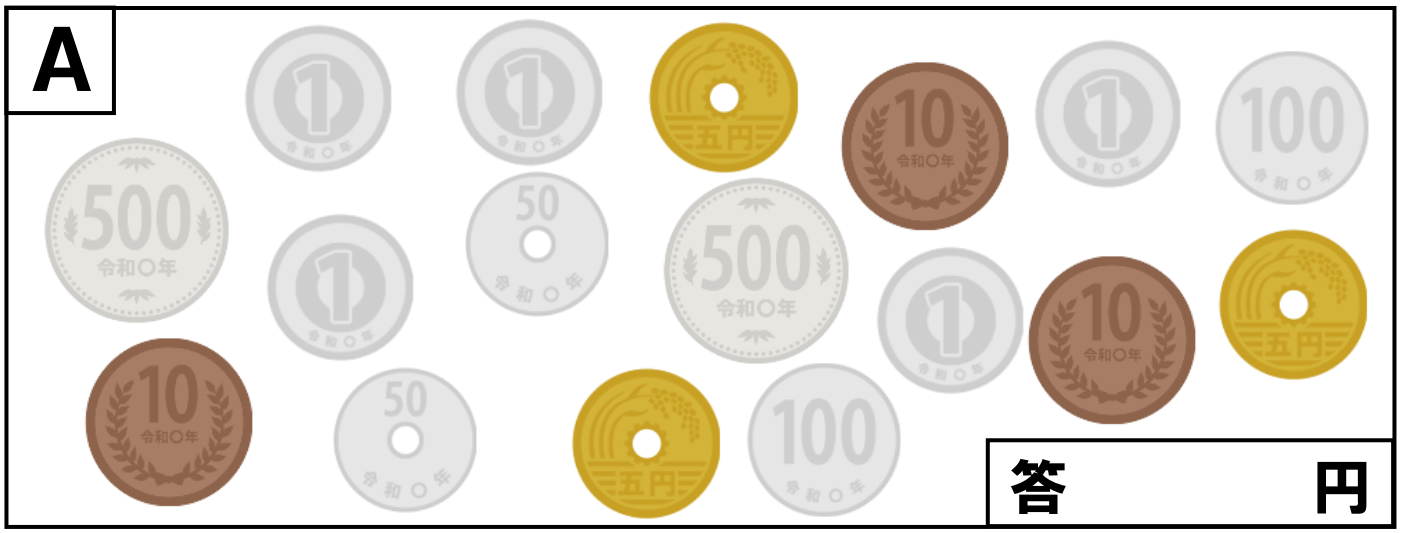

答　　円

B

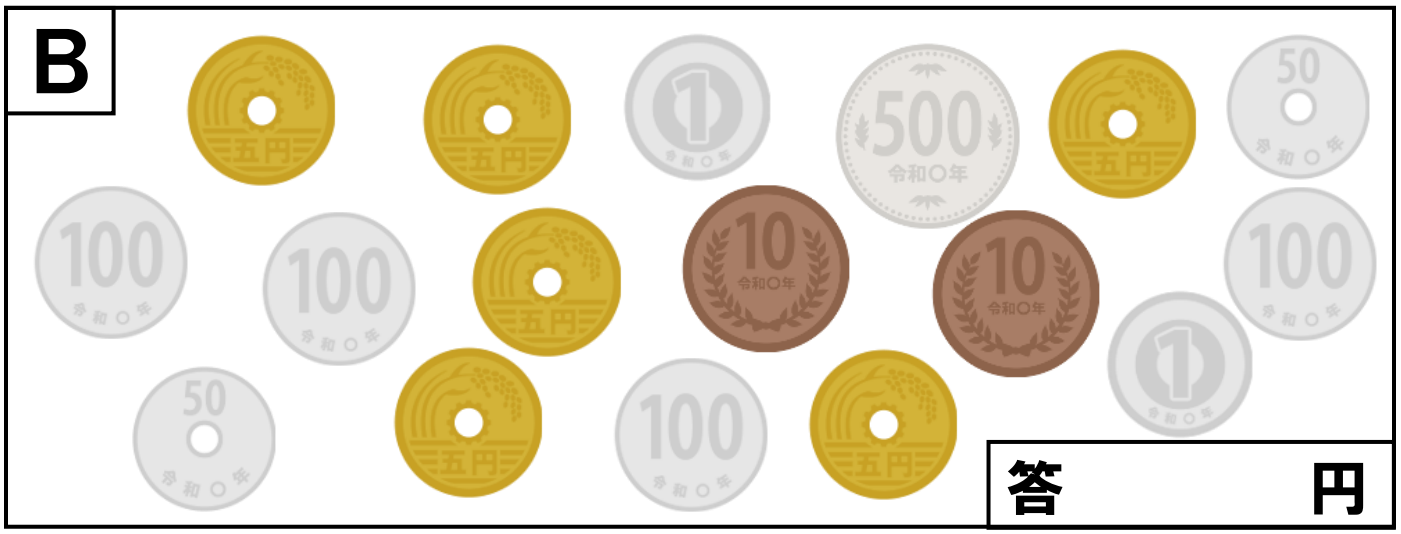

答　　円

C

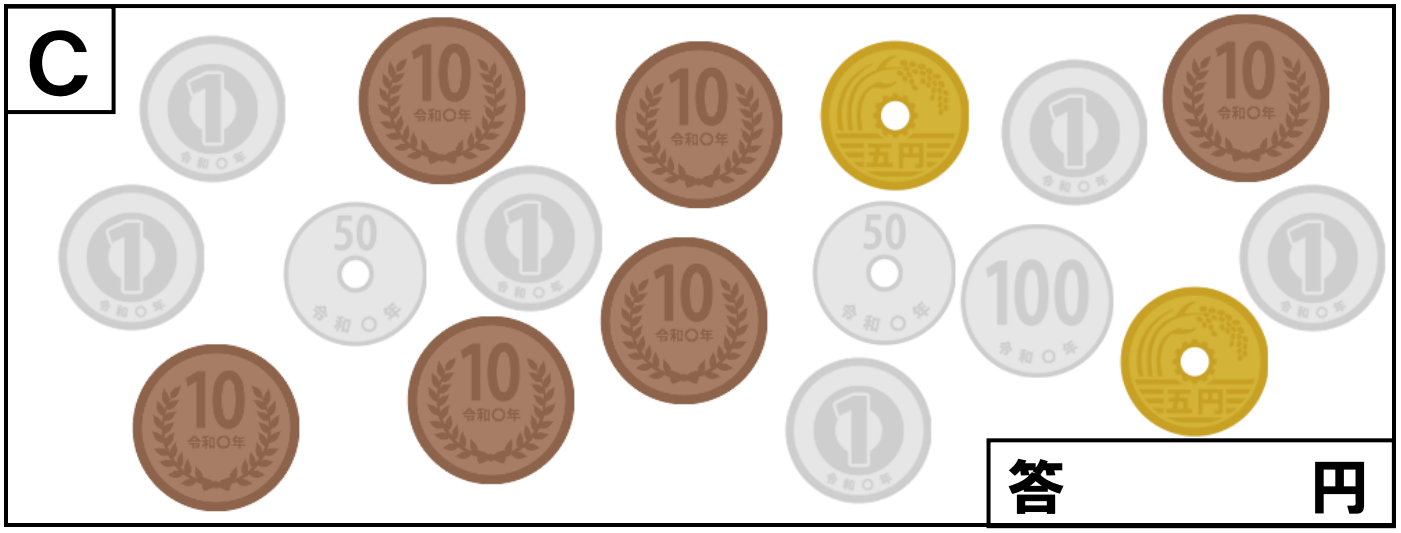

答　　円

塗り絵日和
～ぬりえびより～